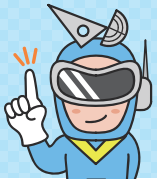

なんじ なんぷん

ただしい とけいを こたえましょう２（７）

ねん　　くみ　なまえ

1 ６じ46ぷんの とけいは どれですか。

あ

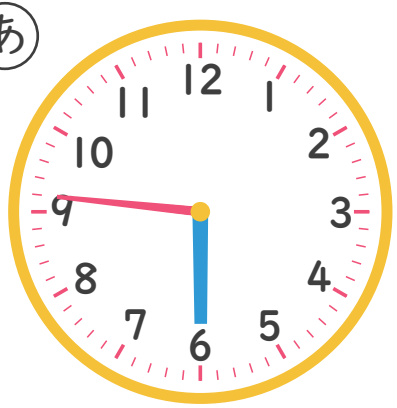

い

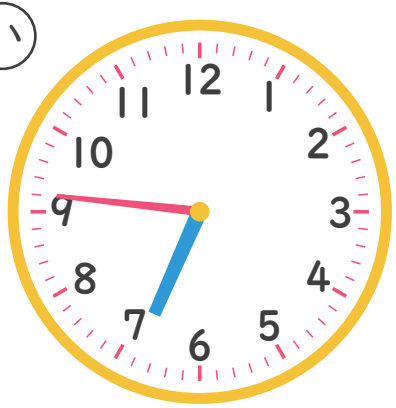

う

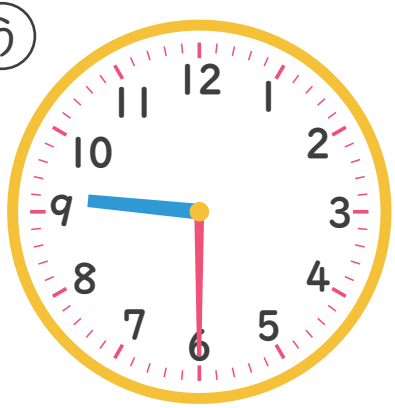

こたえ

2 １２じ54ふんの とけいは どれですか。

あ

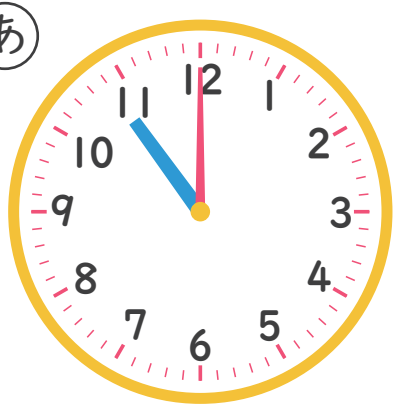

い

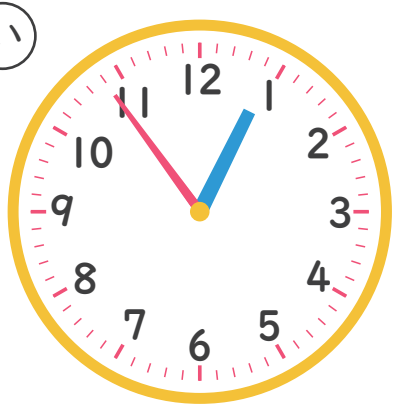

う

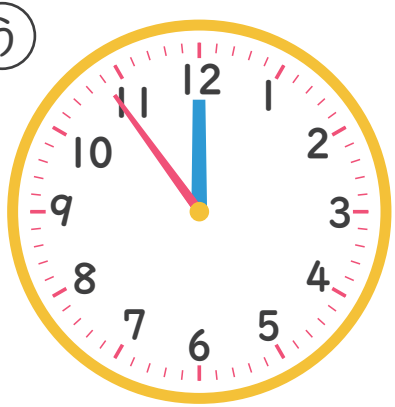

こたえ